t.me/Azmoonha_Azmayeshi
برای استفاده از تمام آزمونهای آزمایشی، حتما در کانال اصلی ما، به نشانی مقابل عضو شوید

تاریخ آزمون

جمعه ۱۴۰۳/۰۸/۱۸

سؤالات آزمون دفترچه شماره (۱) دوره دوم متوسطه پایه دهم ریاضی

نام و نام خانوادگی:	شماره داوطلبی:
تعداد سؤال: ۷۰	مدت پاسخگویی: ۹۰ دقیقه

عناوین مواد امتحانی آزمون گروه آزمایشی علوم ریاضی، تعداد سؤالات و مدت پاسخگویی

ردیف	مواد امتحانی		تعداد سؤال	شماره سؤال از	شماره سؤال تا	مدت پاسخگویی
۱	ریاضیات	ریاضی ۱	۲۰	۱	۲۰	۴۵ دقیقه
		هندسه ۱	۱۰	۲۱	۳۰	
۲	فیزیک ۱		۲۰	۳۱	۵۰	۲۵ دقیقه
۳	شیمی ۱		۲۰	۵۱	۷۰	۲۰ دقیقه

Scanned with CamScanner

t.me/Azmoonha_Azmayeshi

ریاضیات

ریاضی (۱)

۱- اگر a_n یک دنبالهٔ هندسی و قدرنسبت دنباله برابر $\sqrt{2}$ باشد، حاصل $\frac{a_{20}+a_{30}+a_{40}+a_{50}}{a_5+a_{15}+a_{25}+a_{35}}$ کدام است؟

۱) ۱۲۸ ۲) $128\sqrt{2}$ ۳) $64\sqrt{2}$ ۴) ۶۴

۲- a_1، a_2 و a_3 سه جملهٔ اول دنباله هندسی هستند. جمله‌ای بین a_2 و a_3 قرار می‌دهیم تا ۴ جمله حاصل تشکیل دنبالهٔ حسابی دهند. اگر تفاضل جملهٔ اول از جملهٔ سوم دنباله حسابی ۱۰ باشد، جملهٔ ۱۰اُم دنبالهٔ هندسی چند برابر جمله ۴ام دنبالهٔ هندسی است؟

۱) ۱۲۸ ۲) ۶۴ ۳) ۳۶ ۴) ۷۲

۳- اگر وسط اضلاع یک شش‌ضلعی منتظم به طول ضلع a را به هم وصل کرده و دوباره وسط اضلاع شش‌ضلعی جدید را به هم وصل کنیم و این کار را تکرار کنیم، مساحت شش‌ضلعی ششم چند برابر مساحت شش‌ضلعی هشتم است؟

۱) $\frac{7}{9}$ ۲) $\frac{9}{16}$ ۳) $\frac{16}{9}$ ۴) $\frac{9}{7}$

۴- اگر حاصل‌ضرب سه جملهٔ متوالی دنبالهٔ هندسی صعودی ۲۷ و حاصل‌جمع آن‌ها ۱۳ باشد، جملهٔ بزرگ‌تر چند برابر جملهٔ کوچک‌تر است؟

۱) ۶ ۲) ۳ ۳) ۱۵ ۴) ۹

۵- در یک دنبالهٔ هندسی با قدرنسبت ۲ و جملهٔ اول ۲، حاصل‌ضرب n جملهٔ اول $(\sqrt{a})^{90}$ است. مقدار $n+a$ کدام است؟

۱) ۱۴ ۲) ۱۱ ۳) ۱۶ ۴) ۱۲

۶- اگر a_n یک دنبالهٔ هندسی با قدرنسبت $\sqrt{3}$ باشد، حاصل‌جمع ۶ جملهٔ اول چند برابر حاصل‌جمع ۶ جملهٔ ششم است؟

۱) 3^{15} ۲) 3^{-10} ۳) 3^{-15} ۴) 3^{10}

۷- جملات دوم، سوم و چهارم یک دنبالهٔ هندسی جملات دهم، سیزدهم و هفدهم یک دنبالهٔ حسابی هستند. اگر جملهٔ اول دنبالهٔ هندسی ۴ باشد، قدرنسبت دنبالهٔ هندسی کدام است؟

۱) $\frac{3}{5}$ ۲) $\frac{5}{3}$ ۳) $\frac{3}{4}$ ۴) $\frac{4}{3}$

۸- اگر $a_n=\frac{1}{n(n+1)}$ باشد، مجموع ۲۰ جملهٔ اول دنباله کدام است؟

۱) $\frac{20}{21}$ ۲) $\frac{19}{21}$ ۳) $\frac{17}{21}$ ۴) $\frac{15}{21}$

۹- a_1، a_2 و a_3 سه جملهٔ متوالی دنبالهٔ هندسی با قدرنسبت ۴ می‌باشد. اگر بین a_1 و a_2، ۴ عدد و بین a_2 و a_3، n عدد طوری قرار دهیم که تمام جملات تشکیل دنبالهٔ حسابی دهند، مقدار n کدام است؟

۱) ۱۶ ۲) ۱۷ ۳) ۱۸ ۴) ۱۹

۱۰-

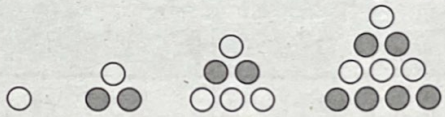

در شکل بیستم الگوی زیر، چند دایره رنگی وجود دارد؟

۱) ۱۱۰ ۲) ۱۲۰ ۳) ۱۳۰ ۴) ۱۴۰

۱۱- برای دنباله a_n رابطهٔ $a_{n-1}^2-a_na_{n-1}-6a_n^2=0$ برقرار است. اگر جملات دنباله به طور متناوب مثبت و منفی باشند، با شرط $a_1=2$، جملهٔ صدم دنباله کدام است؟

۱) 2^{-98} ۲) -2^{-98} ۳) -2^{-99} ۴) 2^{-99}

۱۲- چه تعداد از گزاره‌های زیر صحیح است؟

الف) اگر a_n دنباله‌ای حسابی با قدرنسبت d و b_n دنباله‌ای حسابی با قدرنسبت d' باشد، دنبالهٔ $C_n=k_1a_n+k_2b_n$ دنباله‌ای با قدرنسبت k_1d+k_2d' است.

ب) اگر a_n دنباله‌ای هندسی با قدرنسبت r و b_n دنبالهٔ هندسی با قدرنسبت r' باشد، دنبالهٔ $C_n=(a_n)^{k_1}\times(b_n)^{k_2}$ دنباله‌ای هندسی با قدرنسبت $r_1^{k_1}\times r_2^{k_2}$ است.

ج) دنبالهٔ ثابت دنباله‌ای هم حسابی و هم هندسی است.

۱) صفر ۲) ۱ ۳) ۲ ۴) ۳

۱۳- اگر $2, b, c, d, 10$ جملات متوالی یک دنبالهٔ هندسی باشند، b^2+c+d^2 چند برابر $\sqrt{20}$ است؟ $(c>0)$

۱) ۱۳ ۲) ۱۱ ۳) ۱۵ ۴) ۱۷

Scanned with CamScanner

t.me/Azmoonha_Azmayeshi

۱۴- در یک دنبالهٔ حسابی با ۲۰ جمله، اگر مجموع جملات ردیف زوج صفر باشد، نسبت جملهٔ هفتم به جملهٔ پانزدهم کدام است؟

۱) ۱ ۲) -۱ ۳) ۲ ۴) -۲

۱۵- در یک دنبالهٔ حسابی با جملهٔ اول $۳+\sqrt{۲}$ و جملهٔ دوم $۵+\sqrt{۲}$، مجموع چهار جملهٔ ۷اُم چقدر از مجموع چهار جملهٔ ۵اُم بیشتر است؟

۱) ۳۲ ۲) ۱۶ ۳) ۶۴ ۴) ۱۲۸

۱۶-

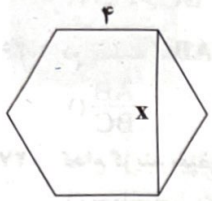

شکل زیر یک شش‌ضلعی منتظم به طول ضلع ۴ است. نسبت مساحت شش‌ضلعی به x کدام است؟

۱) ۶
۲) ۸
۳) ۱۲
۴) ۴

۱۷-

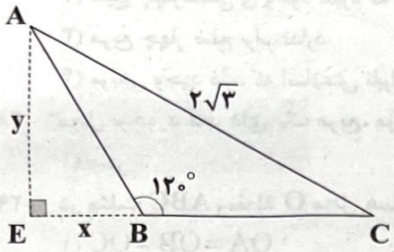

با توجه به شکل زیر، مثلث ABC متساوی‌الساقین است. نسبت x به y کدام گزینه است؟

۱) $\frac{۳}{\sqrt{۶}}$
۲) $\frac{\sqrt{۳}}{۳}$
۳) $\sqrt{۳}$
۴) $\frac{\sqrt{۶}}{۳}$

۱۸-

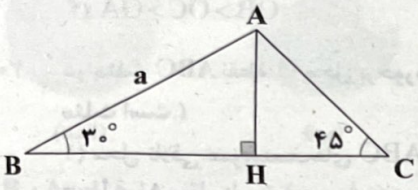

مساحت شکل زیر کدام گزینه است؟

۱) $\frac{(۱+\sqrt{۳})a^۲}{۸}$
۲) $\frac{(\sqrt{۲}+۱)a^۲}{۱۶}$
۳) $\frac{(۱+\sqrt{۳})a^۲}{۳۲}$
۴) $\frac{(۱+\sqrt{۳})a^۲}{۴}$

۱۹-

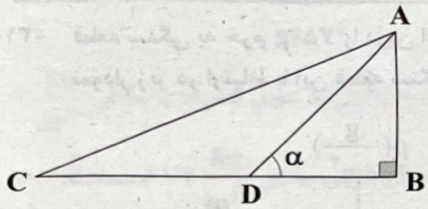

با توجه به شکل زیر $CD=AD=۲$ است. کدام رابطهٔ زیر صحیح است؟

۱) $AC=۴\cos\frac{\alpha}{۲}$
۲) $AC=۲\cos\frac{\alpha}{۲}$
۳) $AC=۸\cos\frac{\alpha}{۲}$
۴) $AC=\cos\frac{\alpha}{۲}$

۲۰- اگر مثلث ABC قائم‌الزاویه باشد $(\hat{A}=۹۰^\circ)$ و $\tan\hat{B}=\sqrt{۲}$ و $a=\sqrt{۱۲}$ باشد، مساحت مثلث کدام است؟

۱) $۳\sqrt{۲}$ ۲) $۴\sqrt{۲}$ ۳) $۲\sqrt{۲}$ ۴) $۶\sqrt{۲}$

هندسه (۱)

۲۱- دو نقطهٔ A و B به فاصله ۸ واحد از هم قرار دارند. چند نقطه در صفحه وجود دارد که از نقطه A به فاصله ۵ واحد و از نقطه B به فاصله ۴ واحد باشند؟

۱) صفر ۲) ۱ ۳) ۲ ۴) ۴

۲۲- خط L و نقاط M و N در صفحه مفروض‌اند و می‌دانیم خط L عمودمنصف پاره‌خط MN نیست. چند نقطه روی خط L وجود دارد که از دو نقطهٔ M و N به یک فاصله باشد؟

۱) صفر ۲) ۱ ۳) ۲ ۴) حداکثر ۱

۲۳- در کدام گزینه لوزی قابل رسم نیست؟

۱) طول ضلع ۹ و قطر بزرگ ۱۰
۲) طول ضلع ۸ و قطر بزرگ ۱۸
۳) طول ضلع ۱۰ و قطر بزرگ ۱۲
۴) طول ضلع ۱۰ و قطر بزرگ ۱۸

۲۴- در اثبات قضیهٔ «اگر در مثلث ABC داشته باشیم $\hat{B}>\hat{C}$، آن‌گاه $AC>AB$» به کمک ..... با فرض ..... اثبات را شروع می‌کنیم.

۱) برهان خلف ـ $AC\le AB$
۲) برهان خلف ـ $B\le A$
۳) استدلال استنتاجی ـ $AC\le AB$
۴) استدلال استنتاجی ـ $B\le A$

Scanned with CamScanner

t.me/Azmoonha_Azmayeshi

۲۵-

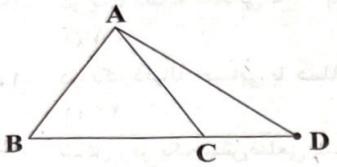

در شکل زیر $AB = AC$ است. کدام گزینه قطعاً درست است؟

۱) $CD > BC$
۲) $AD > AC$
۳) $BD > AB$
۴) $BC > CD$

۲۶- در مثلث ABC ، $\hat{A} = ۷۵^\circ$ و $\hat{B} = ۲۵^\circ$ است. نسبت بزرگترین ضلع مثلث به ضلع متوسط کدام است؟

۱) $\frac{AB}{BC}$ ۲) $\frac{AB}{AC}$ ۳) $\frac{BC}{AB}$ ۴) $\frac{BC}{AC}$

۲۷- کدام گزینه نقیض گزارهٔ «هر چهارضلعی که اضلاع برابر دارد، مربع است» می‌باشد؟

۱) چهارضلعی وجود دارد که اضلاع برابر داشته و مربع نیست.
۲) هیچ چهارضلعی‌ای وجود ندارد که اضلاع برابر داشته باشد و مربع باشد.
۳) مربع چهار ضلع برابر ندارد.
۴) مربعی وجود دارد که اضلاعش نابرابرند.

۲۸- محل برخورد قطرهای یک مربع، مرکز دایره‌ای به شعاع ۵ است. اگر طول قطر مربع ۱۰ باشد، دایره و مربع در چند نقطه متقاطع هستند؟

۱) صفر ۲) ۲ ۳) ۴ ۴) ۸

۲۹-

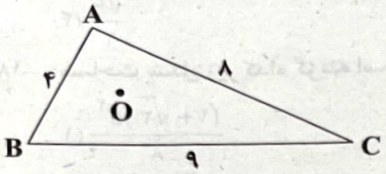

در مثلث ABC ، نقطهٔ O محل همرسی نیمسازهای داخلی مثلث است. کدام رابطه صحیح است؟

۱) $OA = OB = OC$
۲) $OC > OB > OA$
۳) $OA > OB > OC$
۴) $OB > OC > OA$

۳۰- در مثلث ABC نقطهٔ O محل برخورد ارتفاع‌های مثلث است. در مثلث OBC محل برخورد ارتفاع‌ها کدام نقطه است؟ ($\hat{A}$ بزرگ‌ترین زاویهٔ مثلث است.)

۱) محل تلاقی عمودمنصف‌های ABC
۲) نقطه‌ای خارج از مثلث ABC
۳) رأس A
۴) محل تلاقی نیمسازهای ABC

فیزیک

۳۱- قطعه سنگی به جرم ۷۵۰g را درون استوانهٔ مدرج حاوی آب قرار می‌دهیم و حجم آب درون استوانه از $۲۰۰cm^۳$ به $۵۰۰cm^۳$ می‌رسد. کدام نمودار زیر در ارتباط با این قطعه سنگ درست است؟

۱)
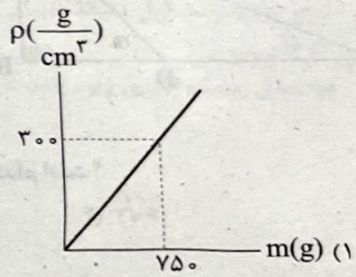

۲)
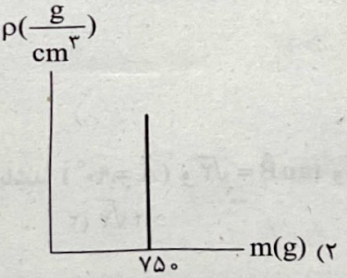

۳)
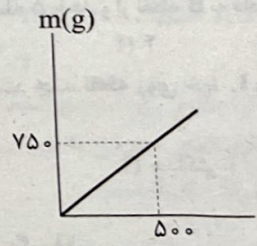

۴)
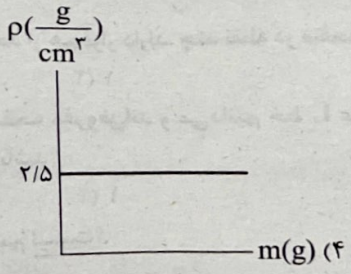

۳۲- اگر در رابطهٔ $E = \frac{۱}{۲}kx^۲$ ، E نماد کمیت انرژی و x نماد کمیت طول باشد، حاصل‌ضرب یکای کمیت k در کدام گزینه برابر یکای کمیت شتاب در SI می‌شود؟

۱) $\frac{kg}{s^۲}$ ۲) $\frac{m}{kg}$ ۳) $\frac{kg}{m.s}$ ۴) $\frac{m.s}{kg}$

Scanned with CamScanner

t.me/Azmoonha_Azmayeshi

۳۳-

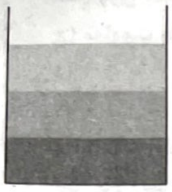

مطابق شکل زیر، سه مایع مخلوط‌نشدنی در ظرفی ریخته‌ایم. اگر از بالا به سمت کف ظرف حرکت کنیم، نمودار حجم برحسب جرم برای این مخلوط در کدام گزینه به درستی آمده است؟

۱) 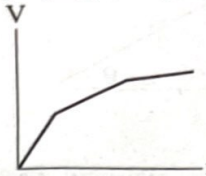

۲) 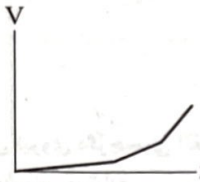

۳) 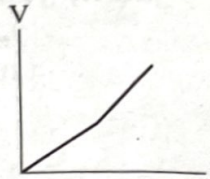

۴) 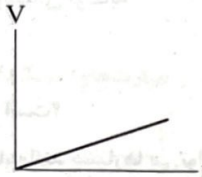

۳۴-

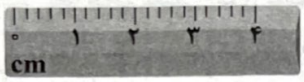

کدام گزینه می‌تواند نتیجهٔ اندازه‌گیری با خط‌کش زیر باشد؟

۱) $۲/۳\times۱۰^{۴}\ \mu m$
۲) $۱/۰۲\times۱۰^{-۲}\ m$
۳) $۱/۵\times۱۰^{-۱۰}\ Gm$
۴) $۳/۲\times۱۰^{۶}\ nm$

۳۵-

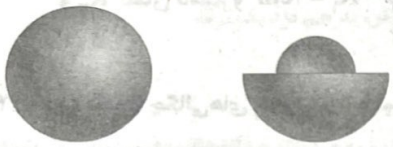

مطابق شکل «الف»، کره‌ای به چگالی $۲\frac{g}{cm^۳}$ به شعاع ۲cm داریم. سطح خارجی نیمکرهٔ بالایی شکل «الف» را برش می‌دهیم تا مانند شکل «ب» شود. اگر شعاع نیمکرهٔ حاصل، نصف شعاع کرهٔ اولیه باشد، چگالی شکل «ب» چند گرم بر سانتی‌متر مکعب است؟

(الف) (ب)

۱) $\frac{۱۶}{۹}$
۲) ۲
۳) $\frac{۳۲}{۹}$
۴) ۳

۳۶- اتومبیل‌های A و B به ترتیب با تندی‌های $۷۰\frac{km}{h}$ و $۱۰۰\frac{km}{h}$ در حال حرکت هستند. اگر آهنگ مصرف سوخت برای اتومبیل‌های A و B به ترتیب $۴\frac{L}{h}$ و $۶\frac{L}{h}$ باشد، در لحظه‌ای که اختلاف میزان سوخت موجود در باک دو اتومبیل، دورقمی می‌شود، اختلاف فاصلهٔ آن‌ها چند کیلومتر است؟ (حجم اولیهٔ سوخت خودروها برابر است.)

۱) ۸۵۰
۲) ۶۰۰
۳) ۲۲۵
۴) ۱۵۰

۳۷-

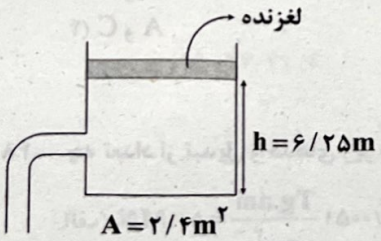

مطابق شکل زیر، مخزنی دارای سقف لغزندهٔ بدون جرم و سطح مقطع $۲/۴m^۲$ با ارتفاع ۶/۲۵m را به لوله‌ای که هوای فشرده با چگالی $۵\frac{kg}{m^۳}$ در آن وجود دارد و با آهنگ ثابت $۲/۴\frac{m^۳}{s}$ از آن وارد مخزن می‌شود، متصل می‌کنیم. چگالی اولیهٔ هوای درون مخزن $۱/۲\frac{kg}{m^۳}$ است. لغزندهٔ مخزن را با چه آهنگ ثابتی برحسب متر بر ثانیه به سمت پایین حرکت دهیم تا در لحظهٔ $t=۲/۵s$ چگالی گاز درون مخزن به $۴\frac{kg}{m^۳}$ برسد؟

۱) ۵
۲) ۲
۳) ۰/۵
۴) ۰/۲

۳۸- لولهٔ مویینی به شعاع ۰/۵mm را وارد ظرف حاوی آب می‌کنیم. اگر اندازهٔ نیروی دگرچسبی بین آب و لوله برابر با ۰/۴۵mN باشد، ارتفاع آب در لولهٔ موین چند سانتی‌متر خواهد بود؟ $(\rho_{آب}=۱\frac{g}{cm^۳}, g=۱۰\frac{N}{kg}, \pi=۳)$

۱) ۰/۰۶
۲) ۶
۳) ۰/۳
۴) ۳۰

۳۹- ۰/۲L از مادهٔ A با چگالی $۱/۵\frac{g}{cm^۳}$ را با ۳۰۰g مادهٔ B با چگالی $۳\frac{g}{cm^۳}$ مخلوط می‌کنیم. اگر در اثر مخلوط کردن، حجم کل ۲۰٪ کاهش پیدا کند، چگالی مخلوط حاصل چند گرم بر سانتی‌متر مکعب خواهد بود؟

۱) ۲
۲) ۲/۲
۳) ۲/۵
۴) ۲/۸

Scanned with CamScanner

t.me/Azmoonha_Azmayeshi

۴۰-

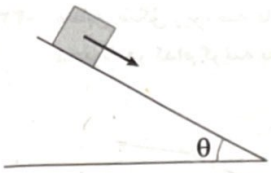

در مدل‌سازی لیز خوردن جعبه از روی یک سطح شیب‌دار از چه تعداد از موارد زیر می‌توان صرف‌نظر کرد؟

الف) وزن جعبه
ب) ابعاد جعبه
ج) مقاومت هوا
د) زاویهٔ θ

۱) ۱
۲) ۲
۳) ۳
۴) ۴

۴۱- چه تعداد از فرایندهای زیر، بر اساس نیروی دگرچسبی اتفاق می‌افتد؟

الف) بالا رفتن نوشابه از نی هنگام نوشیدن نوشابه
ب) بالا رفتن آب و مواد غذایی از لوله‌های آوند گیاهان
ج) تشکیل قطره در مایعات
د) تراوش آب از منفذهای مویین دیوار

۱) ۱ ۲) ۲ ۳) ۳ ۴) ۴

۴۲- چه تعداد از عبارت‌های زیر نادرست است؟

الف) اندازهٔ برخی از درشت‌مولکول‌ها، مانند بسپارها می‌تواند تا 10^{-7} m باشد.
ب) در جامدهای بی‌شکل (آمورف)، تعداد اتصالات اتم‌های یکسان از یک ترکیب با یک‌دیگر متفاوت است.
ج) حجم معینی آب را توسط نیتروژن مایع به سرعت سرد می‌کنیم. یخ به دست‌آمده آمورف است.
د) فاصلهٔ بین مولکول‌های هوا در حدود ۳Å است.

۱) ۱ ۲) ۲ ۳) ۳ ۴) ۴

۴۳- با آلیاژی به چگالی $10\frac{g}{cm^3}$ استوانه‌ای به جرم ۷۵۰g و ارتفاع ۵cm ایجاد می‌کنیم. اگر شعاع داخلی و خارجی استوانه را به ترتیب با R_1 و R_2 نشان دهیم و $R_2 - R_1 = 1cm$ باشد، حاصل‌ضرب R_1 در R_2 چند سانتی‌متر مربع است؟ $(\pi = 3)$

۱) ۵ ۲) ۶ ۳) ۱۵ ۴) ۵۶

۴۴- دو ماده با چگالی‌های ρ_1 و ρ_2 را با نسبت جرم $\frac{m_1}{m_2} = 4$ با یک‌دیگر مخلوط می‌کنیم. چگالی مخلوط حاصل در کدام گزینه به درستی آمده است؟

۱) $\frac{20}{\rho_1 + 4\rho_2}$ ۲) $\frac{20\rho_2\rho_1}{4\rho_1 + \rho_2}$ ۳) $\frac{5\rho_2\rho_1}{4\rho_2 + \rho_1}$ ۴) $\frac{20\rho_2\rho_1}{4\rho_2 + \rho_1}$

۴۵- بر اساس رابطهٔ فیزیکی $E = 3AB^2 + BC + \sqrt{2}\frac{C}{D}$ کدام عبارت قابل محاسبه می‌باشد؟ (هر کدام از حروف کمیتی مستقل هستند.)

۱) $\frac{3B^2 + D}{A}$ ۲) $5\sqrt{C} - 3A$ ۳) $2\frac{A}{D} + 5C$ ۴) $E + \frac{AB^2 + C}{D}$

۴۶- اگر نیروی عمودی $7/2\frac{Gg.dm}{min^2}$ بر سطحی به مساحت $10cm^2$ وارد شود، فشار حاصل چند کیلوپاسکال می‌شود؟

۱) 2×10^5 ۲) ۲۰۰ ۳) ۲ ۴) 2×10^{-4}

۴۷-

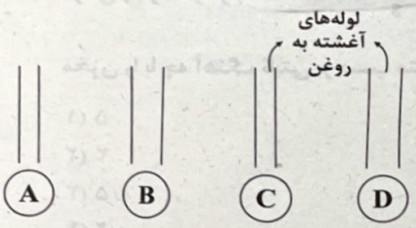

قرار دادن کدام جفت لولهٔ مویین در ظرف محتوی آب، بیشترین اختلاف ارتفاع را بین سطوح مایع درون دو لوله می‌دهد؟

۱) C و D
۲) A و D
۳) B و C
۴) A و C

۴۸- چه تعداد از تبدیل واحدهای زیر درست است؟

الف) $0/0051\frac{Tg.nm}{ms^2} = 5/1MN$
ب) $5\times10^{-3}\frac{L}{s} = 5\times10^9\frac{mm^3}{Ms}$
ج) $2/3kJ = 2/3\frac{mg.cm^2}{\mu s^2}$

۱) صفر ۲) ۱ ۳) ۲ ۴) ۳

۴۹-

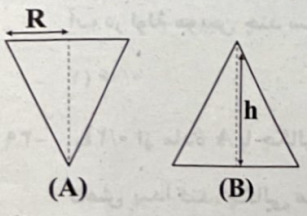

دو ظرف مشابه مخروطی‌شکل، مطابق شکل زیر داریم. اگر تا $\frac{1}{2}$ ارتفاع هر دو ظرف، مایعی به چگالی ρ و $\frac{1}{2}$ باقی‌مانده مایعی به چگالی 2ρ بریزیم، چگالی مخلوط حاصل در ظرف A چند برابر چگالی مخلوط حاصل در ظرف B خواهد شد؟ (از جرم و حجم اولیهٔ مخروط صرف‌نظر شود.)

۱) $\frac{5}{3}$ ۲) $\frac{3}{5}$ ۳) $\frac{7}{5}$ ۴) $\frac{5}{7}$

Scanned with CamScanner

t.me/Azmoonha_Azmayeshi

۵۰- حجم بارش باران در یک روز بهاری و یک روز زمستانی، یکسان است. به طور معمول تعداد قطرات باریده‌شده در کدام روز بیشتر است و اگر جرم هر قطرهٔ باریده‌شده در یکی از روزها ۲ برابر جرم قطره در روز دیگر باشد، مساحت سطح قطرات بزرگ‌تر تقریباً چند برابر مساحت سطح قطرات کوچک‌تر است؟ (قطرات باران را کروی‌شکل در نظر بگیرید.)

۱) بهار ـ $\sqrt[3]{4}$ ۲) بهار ـ ۲ ۳) زمستان ـ $\sqrt[3]{4}$ ۴) زمستان ـ ۲

شیمی

۵۱-

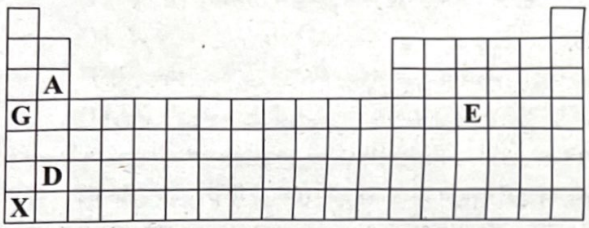

با توجه به شکل زیر که بخشی از جدول دوره‌ای را نشان می‌دهد، چه تعداد از عبارت‌های پیشنهادشده درست است؟

- خانهٔ A، متعلق به سه عنصر با عدد اتمی متفاوت است.
- تفاوت عدد اتمی D و X برابر با ۳۱ است.
- مجموع شمارهٔ دوره و گروه عنصر E برابر با عدد اتمی عنصر G است.
- شمار تمامی عنصرهای موجود در این بخش از جدول دوره‌ای، کم‌تر از شمار عنصرهای موجود در طبیعت است.

۱) ۱ ۲) ۲ ۳) ۳ ۴) ۴

۵۲- کدام مطالب زیر در ارتباط با اتم هیدروژن، درست است؟

آ) طیف نشری خطی آن در ناحیهٔ مرئی شامل چند نوار رنگی است که این نوارها در ناحیهٔ پرانرژی‌تر، به هم نزدیک‌ترند.

ب) مدل اتمی بور باعث شد تا دانشمندان بتوانند طیف نشری خطی هیدروژن را بیابند.

پ) بور با در نظر گرفتن این‌که الکترون در اتم هیدروژن انرژی معینی دارد، مدلی را برای اتم هیدروژن ارائه کرد.

ت) انرژی داد و ستدشده هنگام انتقال الکترون در اتم هیدروژن از لایه‌ای به لایهٔ بالاتر، کوانتومی است و به صورت پیمانه‌های معینی نشر می‌شود.

۱) «ب» و «ت» ۲) «آ» و «ب» ۳) «آ»، «پ» و «ت» ۴) «آ» و «پ»

۵۳- کدام‌یک از مطالب زیر در ارتباط با هشت عنصر فراوان سیاره‌های زمین و مشتری نادرست است؟

۱) در هر کدام از دو سیاره، رتبهٔ ششم فراوان‌ترین عنصر، مربوط به گوگرد است.

۲) فراوانی سیلیسیم در زمین پس از آهن و اکسیژن، ، بیشتر از عنصرهای دیگر است.

۳) در دما و فشار اتاق، اکسیژن، تنها عنصر گازی سیارهٔ زمین و عنصرهای گوگرد و کربن، تنها عنصرهای جامد سیارهٔ مشتری به شمار می‌آیند.

۴) در سیارهٔ مشتری فراوانی نیتروژن بیشتر از فراوانی اکسیژن است.

۵۴- طول موج کدام‌یک از پرتوهای زیر تفاوت کم‌تری با طول بدن یک «زنبور عسل» دارد؟

۱) ریزموج‌ها ۲) امواج رادیویی ۳) پرتوهای فرابنفش ۴) پرتوهای فروسرخ

۵۵- اگر ۸۰ درصد جرم MO را عنصر M تشکیل دهد، به تقریب چند درصد جرم M_2O را عنصر M تشکیل می‌دهد و در صورتی‌که تفاوت شمار نوترون‌ها و الکترون‌های یون M^{2+} برابر با ۸ باشد، عدد اتمی M کدام است؟ (عدد جرمی را از نظر عددی با جرم اتمی با یکای amu یکسان در نظر بگیرید. $O=16g.mol^{-1}$)

۱) ۸۸/۸۹، ۲۵ ۲) ۸۸/۸۹، ۲۹ ۳) ۹۲/۲۲، ۲۵ ۴) ۹۲/۲۲، ۲۹

۵۶- چه تعداد از موارد زیر، جزء کاربردهای رادیوایزوتوپ‌ها به شمار می‌رود؟

- سوخت در نیروگاه‌های اتمی
- تولید انرژی الکتریکی
- تشخیص توده‌های سرطانی
- تصویربرداری پزشکی
- افزایش بهره‌وری در کشاورزی

۱) ۵ ۲) ۴ ۳) ۳ ۴) ۲

چه تعداد از عبارت‌های زیر نادرست است؟

- اگر شمار نوترون‌های دو اتم، متفاوت باشد، آن دو اتم ایزوتوپ یک‌دیگرند.
- اگر نسبت شمار نوترون‌ها به شمار پروتون‌های یک اتم، کوچک‌تر از ۱/۵ باشد، هستهٔ آن اتم پایدار است.
- اگر پس از گذشت یک سال، جرم یک عنصر مجهول ثابت باقی بماند، می‌توان نتیجه گرفت که عنصر مورد نظر هسته پایداری داشته و فاقد خاصیت پرتوزایی است.
- در آنیون یک عنصر ممکن است شمار الکترون‌ها برابر با شمار نوترون‌ها شود، اما در کاتیون‌های یک عنصر، چنین چیزی ممکن نیست. $(Z>1)$

۱) صفر ۲) ۱ ۳) ۲ ۴) ۳

Scanned with CamScanner

t.me/Azmoonha_Azmayeshi

۵۸- با توجه به مطالب کتاب درسی، کدام عبارت‌ها در ارتباط با ایزوتوپ‌های هیدروژن درست است؟

آ) تفاوت شمار ایزوتوپ‌های ساختگی و طبیعی هیدروژن، برابر با عدد جرمی فراوان‌ترین ایزوتوپ هیدروژن است.

ب) شمار رادیوایزوتوپ‌های هیدروژن برابر با عدد جرمی پایدارترین رادیوایزوتوپ ساختگی هیدروژن است.

پ) تفاوت شمار نوترون‌ها و پروتون‌ها در رادیوایزوتوپ طبیعی هیدروژن برابر با عدد جرمی ایزوتوپ پایداری از هیدروژن است که هستهٔ آن شامل نوترون می‌باشد.

ت) ۷۵٪ از شمار ذره‌های موجود در اتم ناپایدارترین رادیوایزوتوپ هیدروژن، بدون بار هستند.

۱) «آ»، «ب» و «پ» ۲) «آ»، «ب» و «ت» ۳) «ب»، «پ» و «ت» ۴) «آ» و «ت»

۵۹- کدام‌یک از عبارت‌های زیر از نظر درستی یا نادرستی، متفاوت با سایر گزینه‌ها است؟

۱) شمار ایزوتوپ‌های طبیعی منیزیم، بیشتر از شمار ایزوتوپ‌های طبیعی لیتیم است.

۲) از گلوکز نشان‌دار برای تشخیص توده‌های سرطانی استفاده می‌شود و هر کدام از اتم‌های آن، پرتوزا هستند.

۳) برای تصویربرداری از غدهٔ تیروئید، رادیوایزوتوپی از تکنسیم مورد استفاده قرار می‌گیرد، زیرا یون حاوی تکنسیم با یون یدیت اندازهٔ مشابهی دارد.

۴) فراوانی ایزوتوپی از اورانیم که به عنوان سوخت در راکتورهای اتمی استفاده می‌شود، در مخلوط طبیعی در حدود ۷ درصد است.

۶۰- الکترون اتم هیدروژن در حالت پایه با جذب انرژی به لایهٔ الکترونی پنجم منتقل شده است. اگر همهٔ حالت‌های ممکن برای بازگشت این الکترون به لایه‌های پایین‌تر را در نظر بگیریم، چند درصد این حالت‌ها موجب انتشار نوری با طول موجی در گسترهٔ ۴۰۰ تا ۷۰۰ نانومتر می‌شود؟

۱) ۳۳/۳۳ ۲) ۲۲/۲۲ ۳) ۳۰ ۴) ۴۰

۶۱- با توجه به داده‌های زیر، مقایسهٔ میان طول موج پرتوهای A، B و C به کدام صورت درست است؟

A: پرتوی نشرشده در رنگ شعلهٔ نمک لیتیم کلرید

B: پرتوی نشرشده در اثر انتقال الکترون از $n=4$ به $n=3$ در اتم هیدروژن

C: پرتوی نشرشده در اثر انتقال الکترون از $n=6$ به $n=2$ در اتم هیدروژن

۱) $B<A<C$ ۲) $C<A<B$ ۳) $B<C<A$ ۴) $A<C<B$

۶۲- کدام مطالب زیر درست است؟

آ) نماد هر زیرلایهٔ معین با عدد کوانتومی فرعی (l) مشخص می‌شود.

ب) لایهٔ الکترونی چهارم، از چهار زیرلایه تشکیل شده است.

پ) گنجایش الکترونی پنجمین نوع زیرلایهٔ یک اتم، برابر با مجموع گنجایش الکترونی زیرلایه‌های اول، دوم و سوم همان اتم است.

ت) دورهٔ سوم جدول تناوبی شامل ۱۸ عنصر است.

۱) «آ» و «ب» ۲) «آ»، «ب» و «پ» ۳) «ب» و «پ» ۴) فقط «ت»

۶۳- ناحیهٔ مرئی طیف نشری خطی کدام عنصر از خطوط بیشتری تشکیل شده است؟

۱) سدیم ۲) هیدروژن ۳) هلیم ۴) لیتیم

۶۴- مجموع اعداد کوانتومی اصلی و فرعی شماری از زیرلایه‌ها برابر با ۷ است. در مجموع چند الکترون در این زیرلایه‌ها می‌توانند جای بگیرند؟

۱) ۳۸ ۲) ۵۰ ۳) ۱۸ ۴) ۳۲

۶۵- آهن دارای چهار ایزوتوپ $^{54}_{26}Fe$، $^{56}_{26}Fe$، $^{57}_{26}Fe$ و $^{58}_{26}Fe$ است. اگر فراوانی ^{56}Fe، ۱۷ برابر هر کدام از ایزوتوپ‌های دیگر باشد، در قطعه‌ای از آهن به جرم ۲۲/۴۲ گرم، چه تعداد نوترون وجود دارد؟ (جرم هر پروتون و هر نوترون را 1amu در نظر بگیرید.)

۱) $7/982\times10^{24}$ ۲) $7/812\times10^{24}$ ۳) $7/142\times10^{24}$ ۴) $7/236\times10^{24}$

۶۶- چه تعداد از موارد زیر میان عنصرهای هیدروژن و هلیم متفاوت است؟

• شمارهٔ دوره در جدول تناوبی
• انرژی لایه‌های الکترونی اتم
• تفاوت انرژی لایه‌های الکترونی اتم
• شمار خط‌ها در طیف نشری خطی در ناحیهٔ مرئی

۱) ۱ ۲) ۲ ۳) ۳ ۴) ۴

۶۷- گنجایش لایهٔ الکترونی چهارم، چند برابر گنجایش لایهٔ الکترونی دوم است؟

۱) ۲/۲۵ ۲) ۳ ۳) ۴ ۴) ۴/۵

۶۸- در نمونه‌ای به جرم ۰/۵ گرم از ترکیب X_3N_2، شمار اتم‌های عنصر X برابر با $9/03\times10^{21}$ است. اگر تفاوت شمار نوترون‌ها و الکترون‌ها در یون X^{2+} برابر با ۲ باشد، عدد اتمی X کدام است؟ $(N=14g.mol^{-1})$

۱) ۱۲ ۲) ۲۰ ۳) ۲۶ ۴) ۳۸

۶۹- انرژی نور منتشرشده از اتم‌های برانگیختهٔ کدام دو عنصر، تفاوت کم‌تری با هم دارند؟

۱) Cu , Na ۲) Ne , Li ۳) Cu , Ne ۴) Na , Li

۷۰- اتم‌های ^{207}D و ^{75}X در مجموع دارای ۳۹۷ ذرهٔ زیراتمی هستند. اگر تفاوت شمار الکترون‌های یون‌های D^{2+} و X^{3-} برابر با ۴۴ باشد، بعد از D، چند عنصر دیگر در جدول دوره‌ای وجود دارد؟

۱) ۳۶ ۲) ۳۸ ۳) ۲۶ ۴) ۲۸

Scanned with CamScanner

دانلود رایگان تمام آزمون های آزمایشی

در کانال تلگرام ما :

آزمونهای آزمایشی

t.me/Azmoonha_Azmayeshi

سازمان سنجش آموزش کشور

حلی سبز

گزینه دو
مؤسسه آموزشی فرهنگی

شرکت تعاونی خدمات آموزشی کارکنان
سازمان سنجش آموزش کشور

زبدستان

خیلی سبز!
آزمون

کانون فرهنگی آموزش قلم چی

آزمون های سراسری گاج

join us ...

t.me/Azmoonha_Azmayeshi
برای استفاده از تمام آزمونهای آزمایشی، حتما در کانال اصلی ما، به نشانی مقابل عضو شوید

تاریخ آزمون

جمعه ۱۴۰۳/۰۸/۱۸

پاسخنامه آزمون دفترچه شماره (۲) دوره دوم متوسطه پایه دهم ریاضی

نام و نام خانوادگی:	شماره داوطلبی:
تعداد سؤال: ۷۰	مدت پاسخگویی: ۹۰ دقیقه

عناوین مواد امتحانی آزمون گروه آزمایشی علوم ریاضی، تعداد سؤالات و مدت پاسخگویی

ردیف	مواد امتحانی		تعداد سؤال	شماره سؤال از	شماره سؤال تا	مدت پاسخگویی
۱	ریاضیات	ریاضی ۱	۲۰	۱	۲۰	۴۵ دقیقه
		هندسه ۱	۱۰	۲۱	۳۰	
۲	فیزیک ۱		۲۰	۳۱	۵۰	۲۵ دقیقه
۳	شیمی ۱		۲۰	۵۱	۷۰	۲۰ دقیقه

Scanned with CamScanner

t.me/Azmoonha_Azmayeshi

ریاضیات

۱ (۲)

$$\frac{a_{20}+a_{30}+a_{40}+a_{50}}{a_5+a_{15}+a_{25}+a_{35}}=\frac{a_{20}(\cancel{1+r^{10}+r^{20}+r^{30}})}{a_5(\cancel{1+r^{10}+r^{20}+r^{30}})}$$

$$=\frac{a_1r^{19}}{a_1r^4}=r^{15}=(\sqrt{2})^{15}=128\sqrt{2}$$

۲ (۲) چون تفاضل جملهٔ اول و سوم دنباله حسابی ۱۰ است، جملات را به صورت زیر در نظر می‌گیریم:

$$a\,,\,a+5\,,\,a+10\,,\,a+15 \Rightarrow (a+5)^2=a(a+15)$$

$$\Rightarrow a^2+10a+25=a^2+15a \Rightarrow a=5 \text{ و } r=2$$

$$\frac{a_{10}}{a_4}=\frac{r^9}{r^3}=r^6=64$$

۳ (۳) طول اضلاع شش‌ضلعی‌ها $\frac{\sqrt{3}}{2}$ برابر قبلی است، بنابراین دنبالهٔ مساحت‌ها یک دنبالهٔ هندسی با جملهٔ اول $\frac{6a^2\sqrt{3}}{4}$ و قدرنسبت $r=\frac{3}{4}$ است.

$$\frac{a_6}{a_8}=\frac{r^5}{r^7}=\frac{1}{r^2}=\frac{16}{9}$$

۴ (۴)

$$\frac{a}{r}\times a\times ar=27 \Rightarrow a=3$$

$$\frac{3}{r}+3+3r=13 \xrightarrow{\times r} 3r^2-10r+3=0$$

$$\xrightarrow{\Delta=64}\begin{cases} r_1=\frac{10+8}{6}=3 \text{ ق ق} \\ r_2=\frac{10-8}{6}=\frac{1}{3}\end{cases}$$

$$\Rightarrow 1,3,9 \Rightarrow \frac{\text{جملهٔ بزرگ‌تر}}{\text{جملهٔ کوچک‌تر}}=\frac{9}{1}=9$$

۵ (۲)

$$2\times 2^2\times 2^3\times\ldots\times 2^n=2^{(1+2+\ldots+n)}=2^{\frac{n(n+1)}{2}}$$

$$\Rightarrow (\sqrt{2})^{n(n+1)}=(\sqrt{a})^{90}=(\sqrt{a})^{9\times 10} \Rightarrow \begin{cases} a=2 \\ n=9\end{cases} \Rightarrow a+n=11$$

۶ (۳)

$$\frac{a_1+a_2+a_3+a_4+a_5+a_6}{a_{31}+a_{32}+a_{33}+a_{34}+a_{35}+a_{36}}$$

$$=\frac{a_1(\cancel{1+r+r^2+r^3+r^4+r^5})}{a_{31}(\cancel{1+r+r^2+r^3+r^4+r^5})}=\frac{1}{r^{30}}=\frac{1}{(\sqrt{3})^{30}}=\frac{1}{3^{15}}=3^{-15}$$

۷ (۴) اگر a_n دنباله هندسی و t_n دنباله حسابی باشد:

$$\begin{cases} t_{10}=a_2=4r \\ t_{13}=a_3=4r^2 \\ t_{17}=a_4=4r^3\end{cases}\,,\quad \begin{cases} t_{13}-t_{10}=3d \\ t_{17}-t_{13}=4d\end{cases}$$

$$\Rightarrow \begin{cases} 4r^2-4r=3d \\ 4r^3-4r^2=4d\end{cases} \xrightarrow{\div} \frac{4r^2-4r}{4r^3-4r^2}=\frac{3}{4}$$

$$\Rightarrow \frac{4r(r-1)}{4r^2(r-1)}=\frac{3}{4} \Rightarrow \frac{1}{r}=\frac{3}{4} \Rightarrow r=\frac{4}{3}$$

۸ (۱)

$$a_n=\frac{1}{n(n+1)}=\frac{1}{n}-\frac{1}{n+1}$$

$$\Rightarrow a_1+a_2+\ldots+a_{20}=(1-\frac{1}{2}+\frac{1}{2}-\frac{1}{3}+\ldots+\frac{1}{20}-\frac{1}{21})=1-\frac{1}{21}=\frac{20}{21}$$

۹ (۴) اگر $a_1=a$ در نظر بگیریم، داریم:

$$\underbrace{a}_{\text{جمله ۴}}\quad \underbrace{4a}_{\text{جمله n}}\quad 16a$$

$$\Rightarrow \frac{4a-a}{5}=\frac{16a-4a}{n+1} \Rightarrow \frac{\cancel{3}a}{5}=\frac{\cancel{12}^{4}a}{n+1} \Rightarrow 20=n+1 \Rightarrow n=19$$

۱۰ (۱) الگوی دایره‌های رنگی در جملات زوج به صورت زیر است:

$$2\,,\,2+4\,,\,2+4+6\,,\,2+4+6+8\,,\ldots$$

$$\Rightarrow a_{2n}=n^2+n \xrightarrow{n=10} a_{20}=110$$

۱۱ (۲)

$$a_{n-1}^2-a_na_{n-1}-6a_n^2=0$$

$$\Rightarrow (a_{n-1}-3a_n)(a_{n-1}+2a_n)=0$$

$$\Rightarrow \begin{cases} a_{n-1}=3a_n \Rightarrow \frac{a_n}{a_{n-1}}=\frac{1}{3} \\ a_{n-1}=-2a_n \Rightarrow \frac{a_n}{a_{n-1}}=-\frac{1}{2} \text{ ق ق}\end{cases}$$

$$a_{100}=a_1r^{99}=2\times(-\frac{1}{2})^{99}=-2^{-98}$$

۱۲ (۳) موارد (الف) و (ب) صحیح است.

دنباله ثابت با جملات غیرصفر هم هندسی و هم‌حسابی است.

۱۳ (۱)

$$2\,,\,b\,,\,c\,,\,d\,,\,10$$

$$\begin{cases} b^2=2c \\ c^2=20 \\ d^2=10c\end{cases} \Rightarrow \begin{cases} b^2=2\sqrt{20} \\ c=\sqrt{20} \\ d^2=10\sqrt{20}\end{cases}$$

$$\frac{b^2+c+d^2}{\sqrt{20}}=\frac{13\sqrt{20}}{\sqrt{20}}=13$$

۱۴ (۲)

$$a_2+a_4+\ldots+a_{20}=a_1+d+a_1+3d+\ldots+a_1+19d$$

$$=10a_1+100d=0 \Rightarrow a_1=-10d \quad (*)$$

$$\Rightarrow \frac{a_7}{a_{15}}=\frac{a_1+6d}{a_1+14d}\overset{(*)}{=}\frac{-4d}{4d}=-1$$

۱۵ (۳)

$$\begin{cases} a_1=3+\sqrt{2} \\ a_2=5+\sqrt{2}\end{cases} \Rightarrow d=2$$

$$\begin{cases} \text{مجموع چهار جمله پنجم}: a_{17}+a_{18}+a_{19}+a_{20} \\ \text{مجموع چهار جمله هفتم}: a_{25}+a_{26}+a_{27}+a_{28}\end{cases}$$

$$\xrightarrow{-} 8d+8d+8d+8d=32d=32\times 2=64$$

۱۶

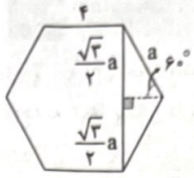

(۱) اندازه قطر و مساحت شش‌ضلعی منتظم به ضلع a برابر است با:

$$\text{اندازهٔ قطر}=\sqrt{3}a$$

$$S=\frac{6\sqrt{3}}{4}a^2$$

Scanned with CamScanner

t.me/Azmoonha_Azmayeshi

بنابراین داریم:

$S_{\text{۶ ضلعی منتظم}} = \frac{6\sqrt{3}}{4}\times 16 = 24\sqrt{3}$

اندازهٔ قطر: $x = \sqrt{3}\times 4 = 4\sqrt{3}$

$\frac{S}{x} = \frac{24\sqrt{3}}{4\sqrt{3}} = 6$

۱۷

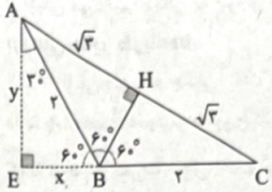

(۲) نیمساز زاویه B در مثلث متساوی‌الساقین ABC را رسم می‌کنیم:

$\overset{\Delta}{BHA}: \sin 60^\circ = \frac{\sqrt{3}}{BA} \Rightarrow BA = 2$

$\overset{\Delta}{AEB}: \begin{cases} x = \frac{1}{2}\times 2 = 1 \\ y = \frac{\sqrt{3}}{2}\times 2 = \sqrt{3} \end{cases} \Rightarrow \frac{x}{y} = \frac{1}{\sqrt{3}} = \frac{\sqrt{3}}{3}$

۱۸ (۱)

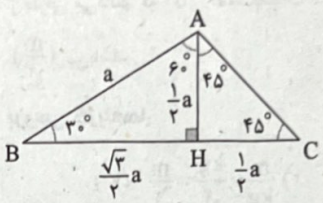

$AH = \frac{1}{2}a \xrightarrow{\text{متساوی‌الساقین } \overset{\Delta}{AHC}} CH = \frac{1}{2}a$

$BH = \frac{\sqrt{3}}{2}a$

$S_{\overset{\Delta}{ABC}} = \frac{1}{2}\times AH\times BC = \frac{1}{2}\times\frac{1}{2}a\times\frac{(1+\sqrt{3})}{2}a = \frac{(1+\sqrt{3})a^2}{8}$

۱۹ (۱)

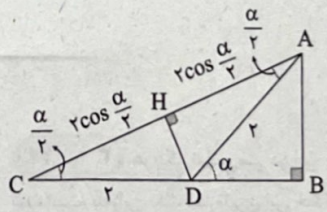

$\overset{\Delta}{ACD}$: زاویه خارجی $\alpha = \hat{C}+\hat{A} \xrightarrow{\hat{A}=\hat{C}} \hat{A}=\hat{C}=\frac{\alpha}{2}$

$\overset{\Delta}{AHD}: \cos\frac{\alpha}{2} = \frac{AH}{2} \Rightarrow AH = 2\cos\frac{\alpha}{2}$

به‌طور مشابه:

$CH = 2\cos\frac{\alpha}{2} \Rightarrow AC = 4\cos\frac{\alpha}{2}$

۲۰ (۳)

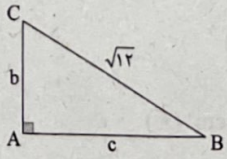

$\tan B = \sqrt{2} \Rightarrow \frac{b}{c} = \sqrt{2} \Rightarrow b = \sqrt{2}c$

طبق فیثاغورس: $b^2 + c^2 = 12 \Rightarrow 2c^2 + c^2 = 12$

$\Rightarrow 3c^2 = 12 \Rightarrow c^2 = 4 \Rightarrow c = 2 \xrightarrow{b=\sqrt{2}c} b = 2\sqrt{2}$

$S = \frac{1}{2}bc = \frac{1}{2}\times 2\times 2\sqrt{2} = 2\sqrt{2}$

۲۱

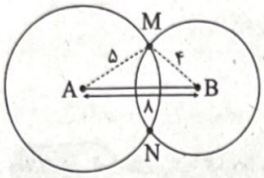

(۳) به مرکز A و شعاع $R_A = 5$ و به مرکز B و شعاع $R_B = 4$ دایره‌هایی رسم می‌کنیم. محل برخورد این دایره‌ها جواب مسئله است و چون $|R_A - R_B| < AB < R_A + R_B$ است، این دایره‌ها در ۲ نقطه هم‌دیگر را قطع می‌کنند، پس مسئله ۲ جواب دارد.

۲۲

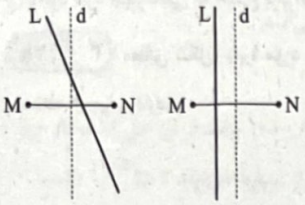

(۴) مکان هندسی نقاطی که از دو نقطه M و N به یک فاصله باشد، عمودمنصف MN است (خط d). اگر خط d، خط L را قطع کند، مسئله ۱ جواب دارد و اگر خط d با خط L موازی باشد، مسئله جواب ندارد.

پس حداکثر یک نقطه روی خط L وجود دارد که از دو نقطهٔ M و N به یک فاصله است.

۲۳

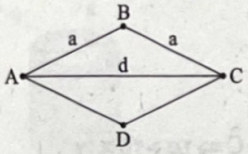

(۲) می‌دانیم در لوزی طول اضلاع با هم برابر است پس $AB = BC = a$ و همچنین در هر مثلث، مجموع طول هر دو ضلع از طول ضلع سوم بزرگ‌تر است، یعنی:

$AB + BC > AC \Rightarrow 2a > d \Rightarrow a > \frac{d}{2}$

یعنی طول ضلع لوزی باید بزرگ‌تر از نصف طول قطر بزرگ باشد، بنابراین لوزی به طول ضلع ۸ و قطر بزرگ ۱۸ نداریم.

۲۴ (۱) می‌دانیم قضیهٔ «اگر در مثلثی دو زاویهٔ نابرابر وجود داشته باشد، ضلع مقابل به زاویه بزرگ‌تر از ضلع مقابل به زاویه کوچک‌تر، بزرگ‌تر است» به کمک برهان خلف ثابت می‌شود و برای شروع باید فرض کنیم $AC \not> AB$ یعنی $AC \le AB$ است.

۲۵ (۲)

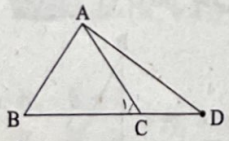

$\begin{cases} \overset{\Delta}{ABC}: AB = AC \Rightarrow \hat{B} = \hat{C}_1 \\ \overset{\Delta}{ACD}: \text{خارجی } \hat{C}_1 > \hat{D} \end{cases} \Rightarrow \hat{B} > \hat{D}$

$\begin{cases} \overset{\Delta}{ABD}: \hat{B} > \hat{D} \Rightarrow AD > AB \\ AB = AC \end{cases} \Rightarrow AD > AC$

Scanned with CamScanner

t.me/Azmoonha_Azmayeshi

۲۶ (۱)

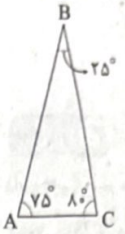

$\hat{C}=۱۸۰^\circ-(\hat{A}+\hat{B})=۱۸۰^\circ-(۷۵^\circ+۲۵^\circ)\Rightarrow\hat{C}=۸۰^\circ$

$\hat{C}>\hat{A}>\hat{B}\Rightarrow AB>BC>AC$

$\frac{\text{ضلع بزرگ}}{\text{ضلع متوسط}}=\frac{AB}{BC}$

۲۷ (۱) نقیض این گزاره را می‌توان به یکی از صورت‌های زیر بیان کرد:

الف) هر چهارضلعی که اضلاع برابر دارد، لزوماً مربع نیست.

ب) چنین نیست که چهارضلعی که اضلاع برابر دارد، مربع است.

ج) وجود دارد چهارضلعی که اضلاع برابر دارد، ولی مربع نیست.

۲۸

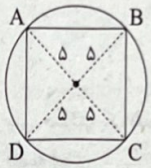

(۳) مطابق شکل، دایرهٔ مورد نظر از هر ۴ رأس مربع عبور می‌کند و مسئله ۴ جواب دارد.

۲۹

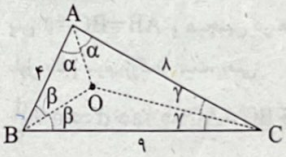

(۲) از O به رأس‌های مثلث وصل می‌کنیم، نیمساز زوایا به دست می‌آید:

$BC>AC>AB\xrightarrow{\text{ضلع برتر}}\hat{A}>\hat{B}>\hat{C}\Rightarrow ۲\alpha>۲\beta>۲\gamma$

$\Rightarrow\alpha>\beta>\gamma$

$$\begin{cases}\overset{\Delta}{OAB}:\alpha>\beta\xrightarrow{\text{زاویه برتر}}OB>OA\\ \overset{\Delta}{OBC}:\beta>\gamma\xrightarrow{\text{زاویه برتر}}OC>OB\end{cases}\Rightarrow OC>OB>OA$$

نکته: هرچه یک ضلع کوچک‌تر باشد، پاره‌خطی که از محل تلاقی نیمسازها به رأس مقابل آن وصل می‌شود، بزرگ‌تر است.

۳۰

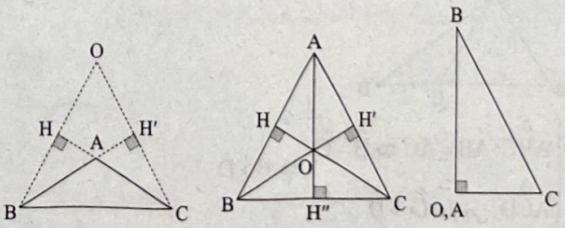

(۳) O محل تلاقی ارتفاع‌های BH' و CH است.

همان‌طور که در شکل مشخص است، در مثلث OBC ارتفاع‌های CH و BH' در رأس A هم‌دیگر را قطع کرده‌اند، پس A محل تلاقی ارتفاع‌ها در مثلث OBC است.

فیزیک

۳۱ (۴) حجم قطعه سنگ برابر با تغییرات حجم آب است، بنابراین با توجه به رابطهٔ چگالی داریم:

$$\rho=\frac{m}{V}\Rightarrow\rho=\frac{۷۵۰}{۵۰۰-۲۰۰}=\frac{۷۵۰}{۳۰۰}=۲/۵\frac{g}{cm^۳}$$

از طرفی می‌دانیم چگالی به جرم و حجم وابسته نیست.

بررسی سایر گزینه‌ها:

۱ و ۲) از آن‌جایی که چگالی، ثابت است، پس در نمودارهایی که چگالی وجود دارد، باید خطی عمود بر محور چگالی و موازی با محور دیگر رسم شود.

۳) با توجه به صورت سؤال، حجم سنگ با جرم ۷۵۰g برابر با $۳۵۰cm^۳$ می‌باشد، نه $۵۰۰cm^۳$.

۳۲ (۲) با توجه به سازگاری یکاها در دو طرف یک رابطه داریم:

$$[E]\equiv[k][x^۲]\xrightarrow[[x]\equiv m]{[E]\equiv\frac{kg.m^۲}{s^۲}}\frac{kg.m^۲}{s^۲}\equiv[k]\times m^۲\Rightarrow[k]\equiv\frac{kg}{s^۲}$$

از طرفی می‌دانیم که یکای کمیت شتاب در SI برابر با متر بر مجذور ثانیه $(\frac{m}{s^۲})$ می‌باشد.

بررسی گزینه‌ها:

۱) $\frac{kg}{s^۲}\times\frac{kg}{s^۲}=\frac{kg^۲}{s^۴}$ (✗)

۲) $\frac{m}{kg}\times\frac{kg}{s^۲}=\frac{m}{s^۲}$ (✓)

۳) $\frac{kg}{m.s}\times\frac{kg}{s^۲}=\frac{kg^۲}{m.s^۳}$ (✗)

۴) $\frac{m.s}{kg}\times\frac{kg}{s^۲}=\frac{m}{s}$ (✗)

۳۳

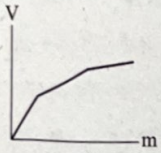

(۱) می‌دانیم هرچه یک مایع، چگالی بیشتری داشته باشد، پایین‌تر قرار می‌گیرد، بنابراین هر چه به سمت پایین حرکت می‌کنیم، چگالی افزایش می‌یابد.

با توجه به این‌که شیب نمودار حجم برحسب جرم برابر با معکوس چگالی $(\frac{۱}{\rho})$ است، پس با حرکت از بالا به سمت کف ظرف، با افزایش چگالی، شیب نمودار $V-m$ باید کاهش یابد.

۳۴ (۳) هر یک سانتی‌متر در این خط‌کش به ۵ قسمت مساوی تقسیم شده است، بنابراین دقت اندازه‌گیری این خط‌کش برابر با ۰/۲cm یا ۲mm است. بنابراین گزینه‌ای می‌تواند نتیجهٔ اندازه‌گیری با این خط‌کش باشد که مضرب صحیحی از ۰/۲cm باشد.

بررسی گزینه‌ها:

۱) $۲/۳\times۱۰^۴\mu m\times\frac{۱۰^{-۶}m}{۱\mu m}\times\frac{۱۰^۲cm}{۱m}=۲/۳cm$ (✗)

۲) $۱/۰۲\times۱۰^{-۲}m\times\frac{۱۰^۲cm}{۱m}=۱/۰۲cm$ (✗)

۳) $۱/۵\times۱۰^{-۱۰}Gm\times\frac{۱۰^۹m}{۱Gm}\times\frac{۱۰^۲cm}{۱m}=۱۵cm$ (✓)

۴) $۳/۲\times۱۰^۶nm\times\frac{۱۰^{-۹}m}{۱nm}\times\frac{۱۰^۲cm}{۱m}=۰/۳۲cm$ (✗)

Scanned with CamScanner

t.me/Azmoonha_Azmayeshi

۳۵ (۲) با توجه به این‌که چگالی فقط به جنس و دمای جسم بستگی دارد، بنابراین با کاهش و افزایش حجم جسم، تغییر نمی‌کند، در نتیجه چگالی همان $2\frac{g}{cm^3}$ خواهد بود.

۳۶ (۴) اختلاف میزان سوخت موجود در باک دو اتومبیل، دو رقمی شود، یعنی برابر $10L$ شود.

اختلاف آهنگ مصرف سوخت دو اتومبیل برابر است با:

$$6\frac{L}{h}-4\frac{L}{h}=2\frac{L}{h}$$

مدت‌زمانی که طول می‌کشد تا $10L$ اختلاف پیدا کنند برابر است با:

$$10L\times\frac{h}{2L}=5h$$

محاسبه می‌کنیم در ۵ ساعت هر کدام از اتومبیل‌های A و B چقدر می‌پیمایند:

$$\begin{cases} d_A: 70\frac{km}{h}\times 5h=350km \\ d_B: 100\frac{km}{h}\times 5h=500km \end{cases} \Rightarrow d_B-d_A=500-350=150km$$

۳۷ (۳) جرم اولیهٔ هوای موجود در مخزن برابر است با:

$$\rho=1/2\frac{kg}{m^3}=\frac{m}{V}\Rightarrow 1/2=\frac{m}{Ah}=\frac{m}{6/25\times 2/4}$$

$$\Rightarrow m_1=1/2\times 15=18kg$$

میزان جرمی که در مدت $2/5s$ وارد مخزن می‌شود، برابر است با:

$$m_2=2/4\frac{m^3}{s}\times 2/5s\times 5\frac{kg}{m^3}=30kg$$

بنابراین: $m_{کل}=m_1+m_2=18+30=48kg$

در نتیجه حجم مورد نیاز برابر است با:

$$\rho'=4=\frac{m}{V}\Rightarrow 4=\frac{48}{V}\Rightarrow V=\frac{48}{4}=12m^3$$

$$V=Ah'\Rightarrow 12=2/4\times h'\Rightarrow h'=5m$$

$$h-h'=6/25-5=1/25m$$

بنابراین: $\frac{\Delta h}{\Delta t}=\frac{1/25}{2/5}=0/5\frac{m}{s}$

۳۸

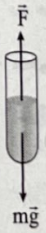

(۲) مایع تا جایی در لولهٔ مویین بالا می‌آید که نیروی دگرچسبی و وزن، هم‌اندازه شوند.

$$F=mg$$

$$\Rightarrow m=\frac{F}{g}=\frac{45\times 10^{-5}}{10}=45\times 10^{-6}kg$$

با توجه به رابطهٔ چگالی داریم:

$$\rho=\frac{m}{V}\Rightarrow V=\frac{m}{\rho}\Rightarrow V=\frac{45\times 10^{-6}}{1\times 10^3}=45\times 10^{-9}m^3$$

از طرفی سطح مقطع لوله برابر است با:

$$A=\pi r^2=3\times(5\times 10^{-4})^2=75\times 10^{-8}m^2$$

بنابراین:

$$V=Ah\Rightarrow h=\frac{V}{A}=\frac{45\times 10^{-9}}{75\times 10^{-8}}=\frac{3}{5}\times 10^{-1}=0/06m=6cm$$

۳۹ (۳) جرم مخلوط حاصل برابر است با:

$$m_{مخلوط}=m_A+m_B=\rho_A V_A+m_B=1/5\times 0/2\times 10^3+300=600g$$

حجم مخلوط حاصل برابر است با:

$$V_{مخلوط}=\frac{80}{100}\times(V_A+V_B)=\frac{8}{10}\times(V_A+\frac{m_B}{\rho_B})$$

$$\Rightarrow V_{مخلوط}=\frac{8}{10}\times(0/2\times 10^3+\frac{300}{3})=\frac{8}{10}\times(200+100)=240cm^3$$

بنابراین چگالی مخلوط حاصل برابر است با:

$$\rho_{مخلوط}=\frac{m_{مخلوط}}{V_{مخلوط}}=\frac{600}{240}=2/5\frac{g}{cm^3}$$

۴۰ (۲) از **ابعاد جعبه** و **مقاومت هوا** می‌توان صرف‌نظر کرد، اما صرف‌نظر از نیروی وزن و زاویهٔ θ حرکت را دچار تغییر می‌کند.

۴۱ (۲) موارد «ب» و «د» به سبب نیروی دگرچسبی اتفاق می‌افتند.

بررسی سایر موارد:

الف) براساس فشار منفی ایجادشده توسط شخص اتفاق می‌افتد.

ج) براساس نیروی هم‌چسبی اتفاق می‌افتد.

۴۲ (۲) **بررسی عبارت‌ها:**

الف) اندازهٔ بعضی بسپارها می‌تواند تا $1000\mathring{A}$ برسد، از آن جایی‌که هر $\mathring{A}$ برابر با $10^{-10}m$ است، بنابراین اندازهٔ بعضی از بسپارها می‌تواند تا $10^{-7}m$ باشد. (✓)

ب) تعداد اتصالات هر اتم، یکسان است، اما ساختار قرارگیری مشبک ندارند. (✗)

ج) وقتی مایع یا بخار به سرعت سرد شوند، جامد بی‌شکل به وجود می‌آید. (✓)

د) فاصلهٔ بین مولکول‌های هوا در حدود $35\mathring{A}$ است. (✗)

۴۳

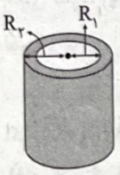

(۲) با استفاده از رابطهٔ چگالی، حجم استوانه را محاسبه می‌کنیم:

$$\rho=\frac{m}{V}\Rightarrow V=\frac{m}{\rho}\Rightarrow V=\frac{750}{10}=75cm^3$$

با استفاده از حجم و ارتفاع استوانه، مساحت قاعده را می‌یابیم:

$$V=hA\Rightarrow A=\frac{V}{h}\Rightarrow\frac{75}{5}=15cm^2$$

بنابراین:

$$A=\pi(R_2^2-R_1^2)=\pi\underbrace{\cancel{(R_2-R_1)}}_{1}(R_2+R_1)$$

$$\Rightarrow 15=3\times 1\times(R_2+R_1)\Rightarrow R_2+R_1=5cm$$

در نتیجه داریم:

$$\begin{cases} R_2+R_1=5 \\ R_2-R_1=1 \end{cases}\Rightarrow R_2=3cm \text{ و } R_1=2cm\Rightarrow R_2R_1=6cm^2$$

۴۴ (۳) با توجه به رابطهٔ چگالی مخلوط داریم:

$$\rho_{مخلوط}=\frac{m_1+m_2}{V_1+V_2}$$

$$\xrightarrow{m_1=4m_2}\rho_{مخلوط}=\frac{4m_2+m_2}{V_1+V_2}=\frac{5m_2}{V_1+V_2}$$

Scanned with CamScanner

t.me/Azmoonha_Azmayeshi

بالا و پایین کسر را بر m_2 تقسیم می‌کنیم.

$$\rho_{\text{مخلوط}}=\frac{\frac{5m_2}{m_2}}{\frac{V_1+V_2}{m_2}}=\frac{5}{\frac{V_1}{m_2}+\frac{V_2}{m_2}}$$

$$\xrightarrow{m_1=4m_2}\rho_{\text{مخلوط}}=\frac{5}{\frac{V_1}{\frac{m_1}{4}}+\frac{V_2}{m_2}}$$

$$\Rightarrow\rho_{\text{مخلوط}}=\frac{5}{\frac{4}{\rho_1}+\frac{1}{\rho_2}}=\frac{5}{\frac{4\rho_2+\rho_1}{\rho_1\rho_2}}=\frac{5\rho_1\rho_2}{\rho_1+4\rho_2}$$

۴۵ (۳) با توجه به رابطهٔ فیزیکی، هر ترکیب از کمیت‌های مختلف باید از لحاظ یکا برابر باشند.

بنابراین:

$$[E]\equiv[AB^2]\equiv[BC]\equiv\left[\frac{C}{D}\right]$$

$$\Rightarrow\begin{cases}[A][B]^2\equiv[B][C]\Rightarrow[A][B]\equiv[C]\\ [B][C]\equiv\frac{[C]}{[D]}\Rightarrow[B]\equiv[D]^{-1}\\ [A][B]\equiv[C]\xrightarrow{[B]\equiv[D]^{-1}}\frac{[A]}{[D]}\equiv[C]\end{cases}$$

بررسی گزینه‌ها:

۱) $\frac{[B]^2+[D]}{[A]}\equiv\frac{[B]^2+[B]^{-1}}{[A]}$ (✗)

امکان ندارد، زیرا $[B]^2$ و $[B]^{-1}$ دارای یکاهای برابر نیستند، پس با هم جمع نمی‌شوند.

۲) $[\sqrt{C}]\equiv[A]$ (✗)

اگر $[\sqrt{C}]$ و $[A]$ برابر باشند، بنابراین طبق رابطهٔ $[A][B]\equiv[C]$ باید A و B کمیتی یکسان باشند که با اطلاعات داده‌شده در سؤال، مغایرت دارد.

۳) $\frac{[A]}{[D]}\equiv[C]$ (✓)

۴) $[AB^2]\equiv[C]$ (✗)

امکان ندارد زیرا با توجه به اطلاعات داده‌شده در سؤال به دست آوردیم که $[A][B]\equiv[C]$.

۴۶ (۲) می‌دانیم یک نیوتون (N) برابر با $1\frac{kg.m}{s^2}$ می‌باشد، بنابراین:

$$F=7/2\frac{Gg.dm}{min^2}\times\frac{10^9g}{1Gg}\times\frac{1kg}{10^3g}\times\frac{10^{-1}m}{1dm}\times\frac{1min^2}{3600s^2}=??\times10^3N$$

از سال نهم به یاد داریم که فشار حاصل از نیروی F از رابطهٔ $P=\frac{F}{A}$ به دست می‌آید، بنابراین:

$$P=\frac{F}{A}\Rightarrow P=\frac{??\times10^3}{10\times10^{-4}}=0/2\times10^6Pa$$

$$=0/2\times10^3kPa=2\times10^2kPa$$

۴۷

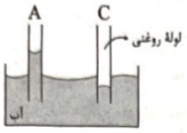

(۴) هر چه لولهٔ مویین باریک‌تر باشد، ارتفاع آب درون آن بیشتر است. قدرت نیروی هم‌چسبی مولکول‌های آب به نسبت نیروی دگرچسبی با مولکول‌های روغن بیشتر است، بنابراین ارتفاع آب درون لولهٔ مویین کاهش می‌یابد. هر چه لوله باریک‌تر باشد، این کاهش ارتفاع بیشتر است.

۴۸ (۲) **بررسی عبارت‌ها:**

الف) $0/0051\frac{Tg.nm}{ms^2}\times\frac{10^{12}g}{1Tg}\times\frac{1kg}{10^3g}\times\frac{10^{-9}m}{1nm}$

$$\times\frac{1ms^2}{10^{-6}s^2}=0/0051\times10^6\frac{kg.m}{s^2}$$

$$=0/0051\times10^6N=0/0051MN=5/1\times10^{-3}MN\ (✗)$$

ب) $5\times10^{-3}\frac{L}{s}\times\frac{1m^3}{10^3L}\times\frac{10^9mm^3}{1m^3}\times\frac{10^6s}{1Ms}=5\times10^9\frac{mm^3}{Ms}$ (✓)

ج) $2/3kJ=2/3\times10^3J=2/3\times10^3\frac{kg.m^2}{s^2}\times\frac{10^3g}{1kg}\times\frac{1mg}{10^{-3}g}$

$$\times\frac{10^4cm^2}{1m^2}\times\frac{10^{-12}s^2}{1\mu s^2}=2/3\times10^{10}\frac{mg.cm^2}{\mu s^2}\ (✗)$$

۴۹

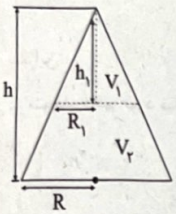

(۱) با توجه به تشابه مثلث‌ها داریم:

$$\frac{h_1}{h}=\frac{R_1}{R}\Rightarrow\frac{1}{2}=\frac{R_1}{R}\Rightarrow R_1=\frac{1}{2}R$$

حجم مخروط کامل برابر است با: $V=\frac{1}{3}\pi R^2h=R^2h$

حجم نیمهٔ بالایی مخروط برابر است با:

$$V_1=\frac{1}{3}\pi R_1^2h_1=\frac{1}{3}\times3\times(\frac{R}{2})^2\times\frac{h}{2}=\frac{R^2h}{8}$$

حجم نیمهٔ پایینی مخروط برابر است با: $V_2=V-V_1=\frac{7}{8}R^2h$

بنابراین با توجه به رابطهٔ چگالی مخلوط داریم:

$$\rho_{\text{مخروط}}=\frac{\rho_1V_1+\rho_2V_2}{V_1+V_2}$$

$$\Rightarrow\begin{cases}\rho_A=\frac{\rho\times\frac{R^2h}{8}+2\rho\times\frac{7}{8}R^2h}{R^2h}=\frac{15}{8}\rho\\ \rho_B=\frac{\rho\times\frac{7}{8}R^2h+2\rho\times\frac{R^2h}{8}}{R^2h}=\frac{9}{8}\rho\end{cases}$$

بنابراین:

$$\frac{\rho_A}{\rho_B}=\frac{\frac{15}{8}\rho}{\frac{9}{8}\rho}=\frac{15}{9}=\frac{5}{3}$$

Scanned with CamScanner

t.me/Azmoonha_Azmayeshi

۵۰ (۱) با توجه به این‌که به طور معمول دما در روزهای زمستانی سردتر از دما در روزهای بهاری است، حجم قطرات بزرگ‌تر و با توجه به حجم یکسان بارش، تعداد قطرات در روزهای زمستانی کم‌تر از بهار است.

اگر جرم هر قطرهٔ باران در بهار را برابر m_1 و جرم هر قطرهٔ باران در زمستان را m_2 در نظر بگیریم، آن‌گاه داریم:

$$\frac{m_2}{m_1}=\frac{\rho V_2}{\rho V_1}=\frac{\frac{4}{3}\pi r_2^3}{\frac{4}{3}\pi r_1^3}=(\frac{r_2}{r_1})^3 \Rightarrow 2=(\frac{r_2}{r_1})^3 \Rightarrow \frac{r_2}{r_1}=\sqrt[3]{2}$$

نسبت مساحت قطره‌ها را محاسبه می‌کنیم:

$$\frac{A_2}{A_1}=\frac{4\pi r_2^2}{4\pi r_1^2}=(\frac{r_2}{r_1})^2=(\sqrt[3]{2})^2=\sqrt[3]{4}$$

شیمی

۵۱ (۳) به‌جز عبارت نخست، سایر عبارت‌ها درست هستند.

بررسی عبارت‌ها:

• هر خانه از جدول تناوبی متعلق به عنصری با عدد اتمی منحصر به فرد است. هر چند ایزوتوپ‌های یک عنصر، همگی یک خانه از جدول تناوبی را اشغال می‌کنند، اما در تعداد نوترون‌ها و عدد جرمی با هم تفاوت دارند.

• اعداد اتمی D و X به ترتیب برابر با ۵۶ و ۸۷ است:

$87-56=31$

• عنصر E در دورهٔ چهارم و گروه پانزدهم جدول دوره‌ای جای دارد:

$15+4=19$

عدد اتمی عنصر G نیز برابر با ۱۹ است.

• شمار عنصرهای موجود در شکل، برابر با ۹۰ و شمار عنصرهای موجود در طبیعت برابر با ۹۲ است.

۵۲ (۴) **بررسی عبارت‌های نادرست:**

ب) مدل اتمی بور باعث شد تا دانشمندن بتوانند طیف نشری خطی هیدروژن را **توجیه کنند**.

ت) انرژی داد و ستدشده هنگام انتقال الکترون در اتم هیدروژن از لایه‌ای به لایهٔ بالاتر، کوانتومی است و این انرژی در پیمانه‌های معینی **جذب** می‌شود.

۵۳ (۴) در سیارهٔ مشتری فراوانی نیتروژن، **کم‌تر** از فراوانی اکسیژن است.

۵۴ (۱) طول موج تقریبی ریزموج‌ها 10^7 nm یا ۱ cm است که به تقریب با طول بدن یک زنبور عسل برابری می‌کند.

۵۵ (۲)

$$MO:\frac{M\ \text{درصد جرمی}}{O\ \text{درصد جرمی}}=\frac{M\ \text{جرم}}{O\ \text{جرم}}=\frac{M\ \text{جرم مولی}}{O\ \text{جرم مولی}}$$

$$\Rightarrow \frac{80}{100-80}=\frac{M\ \text{جرم مولی}}{16} \Rightarrow M\ \text{جرم مولی}=64g.mol^{-1}$$

$$M_2O:\%M=\frac{2(M\ \text{جرم مولی})}{M_2O\ \text{جرم مولی}}\times 100 \Rightarrow \%M=\frac{2(64)}{2(64)+16}\times 100$$

$$\simeq \%88/89$$

$$^{64}M^{2+}\begin{cases} p-e=2 \\ p+n=64 \Rightarrow p=29\ ,\ n=35\ ,\ e=27 \\ n-e=8 \end{cases}$$

۵۶ (۱) تمامی موارد اشاره‌شده جزء کاربردهای رادیوایزوتوپ‌ها به شمار می‌آیند.

۵۷ (۴) به‌جز عبارت آخر، سایر عبارت‌ها نادرست هستند.

بررسی عبارت‌های نادرست:

• این عبارت در صورتی درست است که شمار پروتون‌های دو اتم (عدد اتمی)، با هم برابر باشد.

• تکنسیم ـ ۹۹، یک رادیوایزوتوپ با هستهٔ ناپایدار بوده و شمار نوترون‌های آن، کم‌تر از ۱/۵ برابر شمار پروتون‌های آن است:

$$^{99}_{43}Tc:\frac{n}{p}=\frac{99-43}{43}=\frac{56}{43}\simeq 1/3$$

• نیم‌عمر هستهٔ برخی از رادیوایزوتوپ‌ها مانند ^3_1H، بسیار بیشتر از یک سال است.

۵۸ (۲) **بررسی عبارت‌ها:**

آ) هیدروژن دارای ۳ ایزوتوپ طبیعی و ۴ ایزوتوپ ساختگی است. عدد جرمی فراوان‌ترین ایزوتوپ هیدروژن (^1_1H) برابر با ۱ است.

ب) هیدروژن دارای ۵ رادیوایزوتوپ است و پایدارترین رادیوایزوتوپ ساختگی آن، ^5_1H است.

پ) رادیوایزوتوپ طبیعی هیدروژن (^3_1H) شامل یک پروتون و دو نوترون است، در صورتی که عدد جرمی ایزوتوپ پایدار هیدروژن که هستهٔ آن شامل نوترون می‌باشد (^2_1H)، برابر با ۲ است.

ت) ناپایدارترین رادیوایزوتوپ هیدروژن (^7_1H) شامل یک پروتون (بار مثبت)، یک الکترون (بار منفی) و ۶ نوترون (بدون بار) است:

$$\frac{6}{6+1+1}\times 100=\%75$$

۵۹ (۱) عبارت گزینهٔ (۱) برخلاف سه گزینهٔ دیگر، درست است.

بررسی گزینه‌های نادرست:

۲) گلوکز نشان‌دار، شامل اتم پرتوزا است، اما تمامی اتم‌های آن، پرتوزا نیستند.

۳) برای تصویربرداری از غدهٔ تیروئید، رادیو ایزوتوپی از تکنسیم مورد استفاده قرار می‌گیرد، زیرا یون حاوی تکنسیم با یون **یدید**، اندازهٔ مشابهی دارد.

۴) فراوانی ایزوتوپی از اورانیم که به عنوان سوخت در راکتورهای اتمی استفاده می‌شود، در مخلوط طبیعی در حدود ۰/۷ درصد است.

۶۰ (۳) تعداد حالت‌های ممکن برای بازگشت الکترون برانگیخته شده از $n=5$ به لایه‌های پایین‌تر برابر است با:

$$\frac{5(5-1)}{2}=10$$

از این تعداد انتقال، سه انتقال از لایهٔ ۵، ۴ و ۳ به $n=2$، موجب انتشار نور مرئی می‌شود:

$$\frac{3}{10}\times 100=\%30$$

۶۱ (۲) B در ناحیهٔ فروسرخ قرار می‌گیرد که طول موج بلندتری نسبت به A (سرخ) و C (بنفش) دارد. طول موج رنگ سرخ نیز بلندتر از بنفش است.

۶۲ (۳) **بررسی عبارت‌ها:**

آ) نماد هر زیرلایهٔ معین با دو عدد کوانتومی و به صورت nl مشخص می‌شود.

ب) لایهٔ الکترونی چهارم، از چهار زیرلایهٔ s ، p ، d و f تشکیل شده است.

پ) زیرلایه‌های اول (s)، دوم (p) و سوم (d) یک اتم به ترتیب با ۲، ۶ و ۱۰ الکترون پر می‌شوند. پنجمین نوع زیرلایهٔ یک اتم ($l=4$) با ۱۸ الکترون پر می‌شود:

$$4l+2=4(4)+2=18e^-$$

ت) دورهٔ سوم جدول تناوبی شامل ۸ عنصر است.

Scanned with CamScanner

t.me/Azmoonha_Azmayeshi

۶۳ (۱) شمار خط‌ها یا نوار رنگی در ناحیهٔ مرئی طیف نشری خطی عنصرهای Na، H، He و Li به ترتیب برابر با ۷، ۴، ۶ و ۴ خط است.

۶۴ (۴)

$$n+l=7\begin{cases} n=7,\ l=0 \rightarrow 7s:2e^- \\ n=6,\ l=1 \rightarrow 6p:6e^- \\ n=5,\ l=2 \rightarrow 5d:10e^- \\ n=4,\ l=3 \rightarrow 4f:\underline{14e^-} \\ \qquad\qquad\qquad 32e^- \end{cases}$$

۶۵ (۴) مطابق داده‌های سؤال می‌توان نوشت:

$$\begin{cases} f_1+f_2+f_3+f_4=100 \\ f_2=17f_1=17f_3=17f_4 \end{cases} \Rightarrow f_1=f_3=f_4=5 \Rightarrow f_2=85$$

جرم اتمی میانگین Fe برابر است با:

$$\overline{Fe}=54+\frac{85}{100}(56-54)+\frac{5}{100}(57-54)+\frac{5}{100}(58-54)=56/05$$

از طرفی شمار مول‌های نوترون هر مول Fe برابر است با:

$$[(54-26)\times\frac{5}{100}]+[(56-26)\times\frac{85}{100}]\times[(57-26)\times\frac{5}{100}]$$

$$+[(58-26)\times\frac{5}{100}]=1/4+25/5+1/55+1/6=30/05$$

$$?n=22/42gFe\times\frac{1molFe}{56/05gFe}\times\frac{30/05moln}{1molFe}\times\frac{6/02\times10^{23}n}{1moln}$$

$$=7/236\times10^{24}n$$

۶۶ (۳) به‌جز مورد اول، سایر موارد میان H و He متفاوت است.

- دورهٔ اول فقط شامل دو عنصر هیدروژن و هلیم است.
- انرژی لایه‌های الکترونی و تفاوت انرژی میان آن‌ها در اتم عنصرهای گوناگون متفاوت است.

۶۷ (۳) گنجایش لایهٔ الکترونی nاُم را می‌توان از رابطهٔ $2n^2$ به دست آورد:

$$\frac{2(4)^2}{2(2)^2}=(\frac{4}{2})^2=4$$

۶۸ (۱) هر مول از ترکیب X_3N_2 شامل $3\times6/02\times10^{23}$ اتم X است.

$$X_3N_2 \text{ شمار مول‌های } = \frac{9/03\times10^{21}}{3\times6/02\times10^{23}}=5\times10^{-3}mol$$

$$X_3N_2 \text{ جرم مولی } = \frac{0/5g}{0/005mol}=100g.mol^{-1}$$

$$X_3N_2: 3(X)+2(14)=100 \Rightarrow X=24g.mol^{-1} \Rightarrow A=24$$

$$X^{2+}\begin{cases} p+n=24 \\ n-e=2 \\ p-e=2 \end{cases} \Rightarrow p=12,\ e=10,\ n=12$$

۶۹ (۲) نور نشرشدهٔ حاصل از اتم‌های برانگیختهٔ دو عنصر Li و Ne، سرخ‌رنگ است و انرژی آن‌ها در مقایسه با سایر گزینه‌ها، کم‌ترین تفاوت را با هم دارند. در مورد عنصرهای Na و Cu نور حاصل به ترتیب زرد و سبز است.

۷۰ (۱) اگر عدد اتمی عنصرهای D و X را به ترتیب با Z_D و Z_X نشان دهیم؛ می‌توان نوشت:

$$(75+Z_X)+(207+Z_D)=397 \Rightarrow Z_X+Z_D=115\ (I)$$

از طرفی واضح است که شمار الکترون‌های یون D^{2+} بیشتر از شمار الکترون‌های یون X^{3-} است. بنابراین خواهیم داشت:

$$(Z_D-2)-(Z_X+3)=44 \Rightarrow Z_D-Z_X=49\ (II)$$

از حل هم‌زمان معادله‌های (I) و (II)، مقادیر Z_D و Z_X به ترتیب برابر ۸۲ و ۳۳ به دست می‌آید.

با توجه به این‌که شمار عنصرهای جدول دوره‌ای برابر با ۱۱۸ است، شمار عنصرهای موجود در جدول پس از عنصر D برابر است با: $118-82=36$

Scanned with CamScanner

دانلود رایگان تمام آزمون های آزمایشی

در کانال تلگرام ما :

آزمونهای آزمایشی

t.me/Azmoonha_Azmayeshi

سازمان سنجش آموزش کشور

حلی سبز

گزینه دو
مؤسسه آموزشی فرهنگی

شرکت تعاونی خدمات آموزشی کارکنان
سازمان سنجش آموزش کشور

زبدستان

خیلی سبز!
آزمون

کانون فرهنگی آموزش قلم چی

آزمون های سراسری گاج

join us ...